DOMANDE SULL'ARTE GRECA

Periodo geometrico

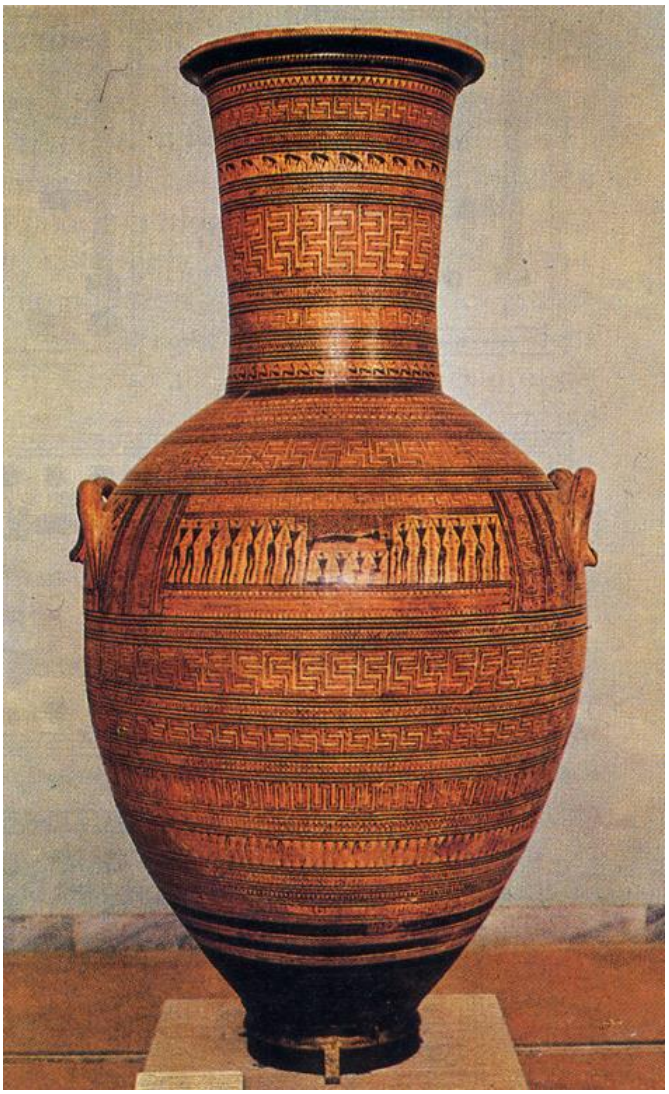

1.Come sono decorati i primi vasi greci?

2.Quale scena è rappresentata sull' *Anfora del lamento funebre*?

1._____

_____

_____

2._____

_____

_____

_____

Il tempio

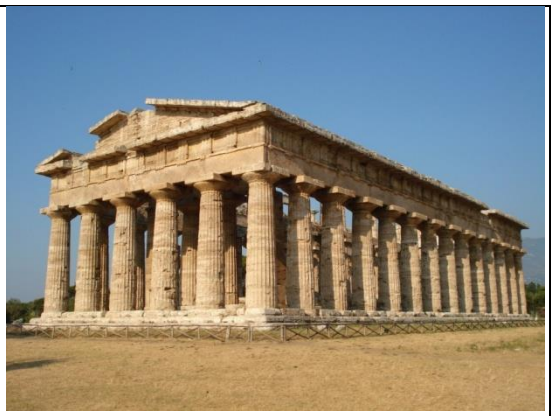

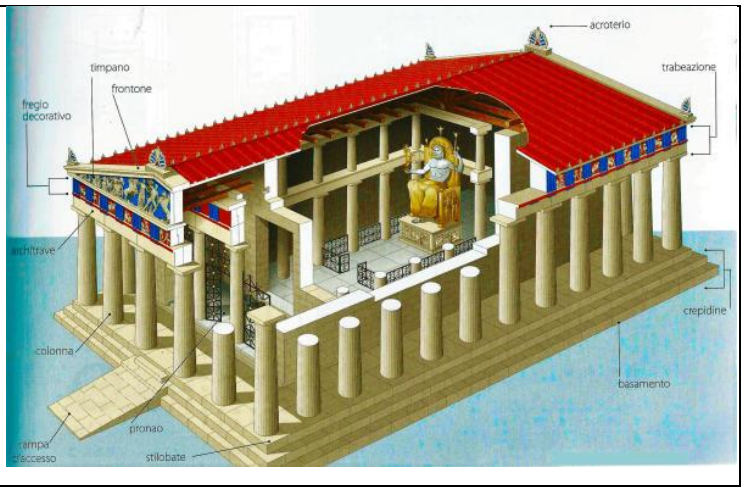

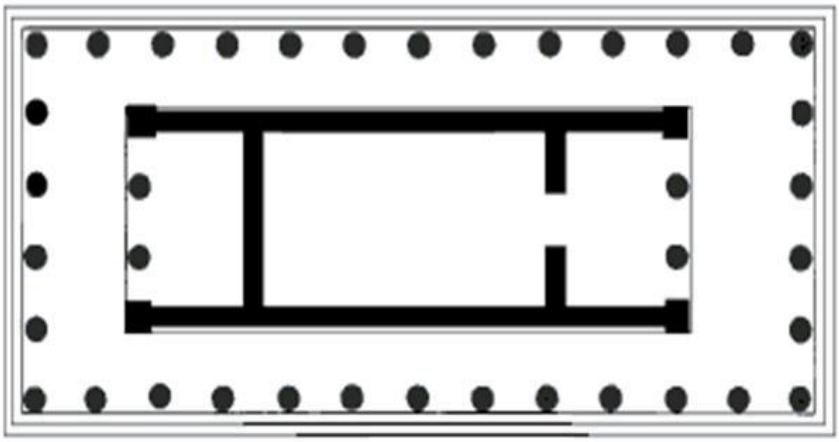

3.I Greci credevano in tanti dei o in un solo dio?

4.Come era considerato il tempio?

5.Indica i nomi degli spazi del tempio sulla figura.

NAÓS	PRÒNAO	OPISTÒDOMO	PERISTILIO

6.Cosa c'era nel *naós*?

7.Quali erano i colori più usati per decorare i templi?

3._____

4._____

6._____

7._____

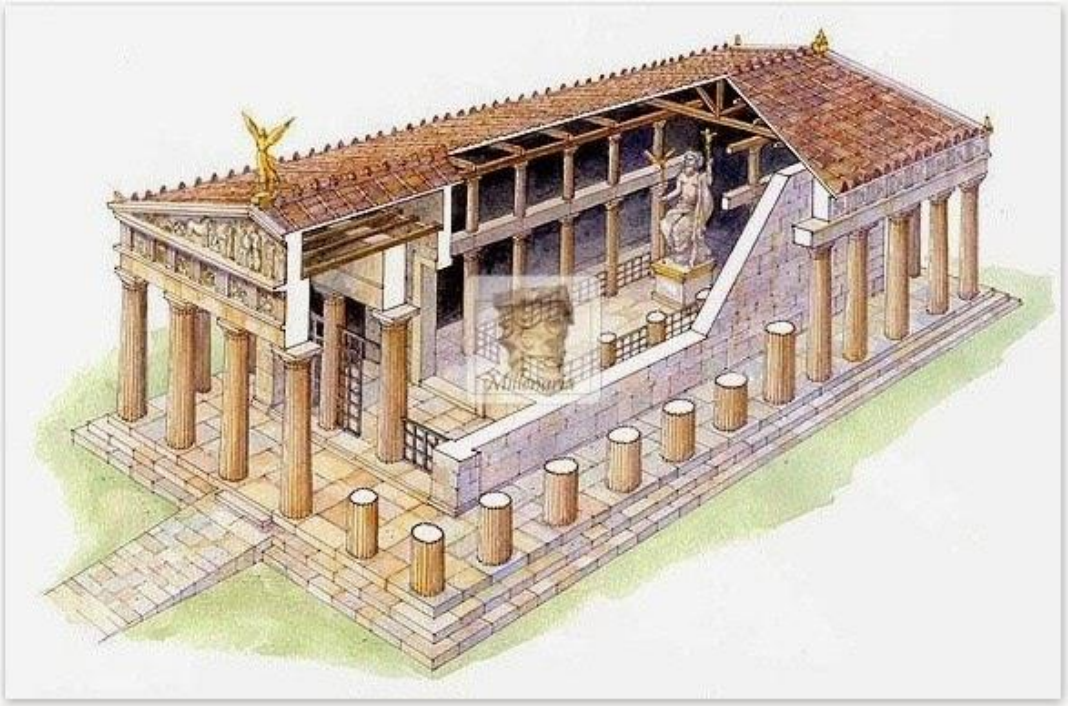

7.Indica le seguenti parti del tempio sulla figura.

FRONTONE	FREGIO	ARCHITRAVE	CAPITELLO

I tre 'ordini'

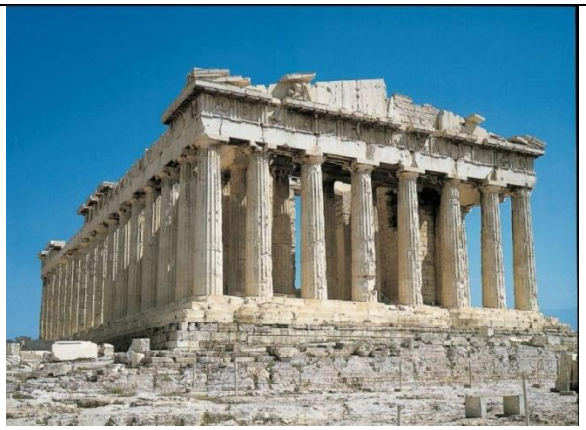 PARTENONE	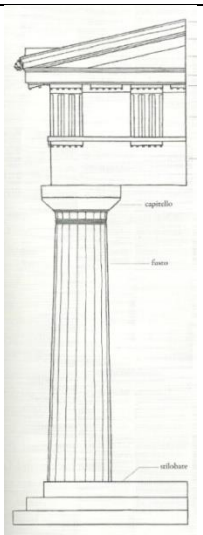

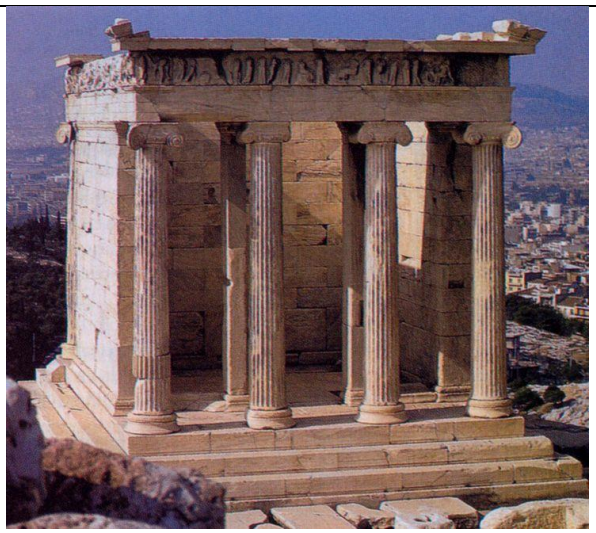

TEMPIETTO DI ATENA NIKE

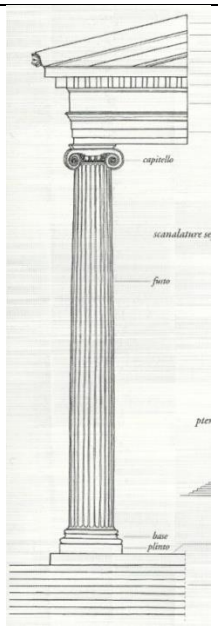

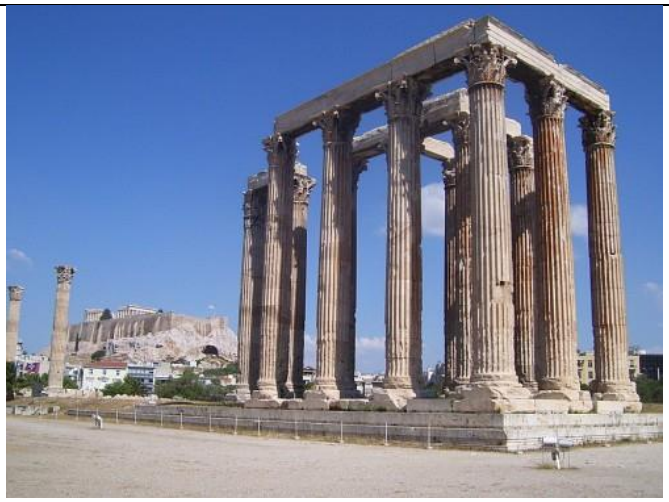

OLYMPIEION

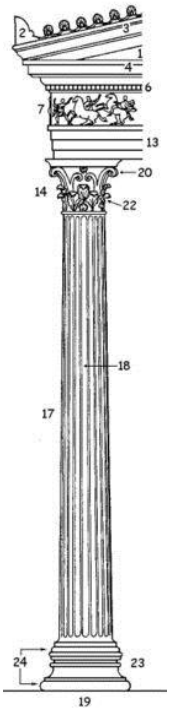

8.Indica il nome di ciascuno dei tre ‘ordini ’dei templi greci accanto alla relativa figura.

DORICO IONICO CORINZIO

9.Come sono i capitelli delle colonne?

9._____

_____

_____.